Verschiebespiel

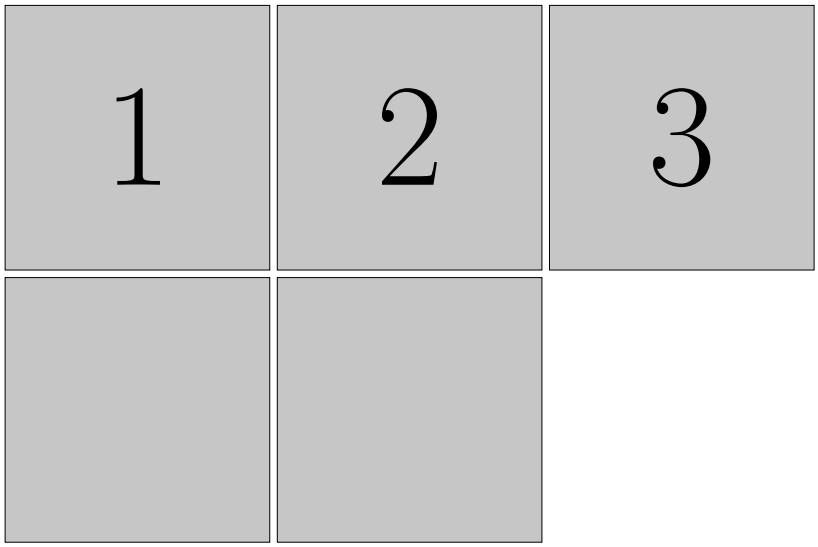

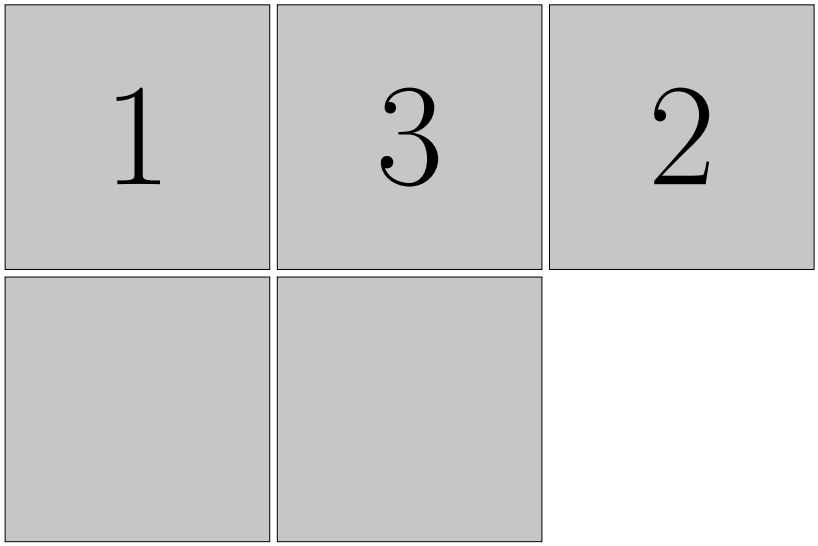

Die Quadrate dürfen waagerecht und senkrecht in die jeweilige Lücke verschoben werden, ohne dass sie sich überlagern. Stelle die Reihenfolge 1-2-3 her.

Verschiebespiel

Stelle die Reihenfolge 1-2-3 her.

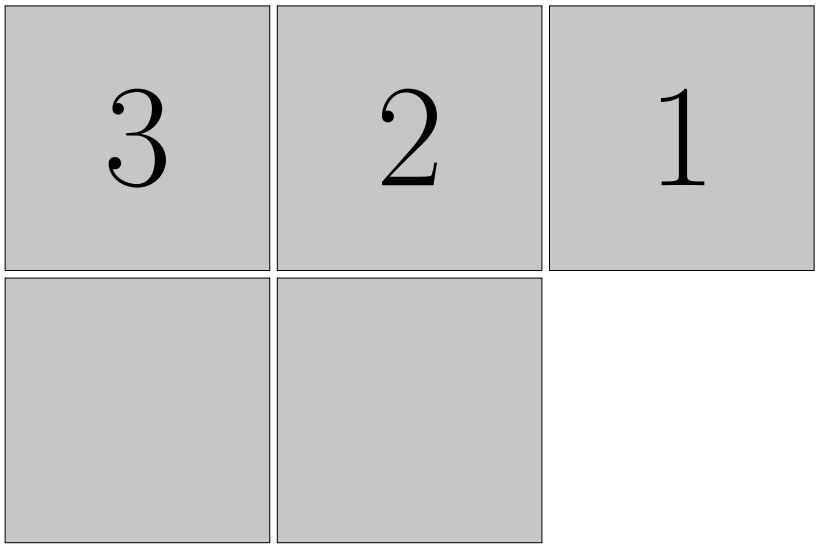

1	2	3
4	5	

Stelle die obige Reihenfolge her.

3	4	1
2	5	

Kann jede Anordnung in die obige Reihenfolge gebracht werden?

Versuche es mal hiermit.

2	4	5
1	3	

Versuche es hiermit.

7	6	8
2	5	4
1	3	

Warum muss die Anzahl der Züge gerade sein?
Tipp: Betrachte die Wanderbewegung des leeren Feldes.

Zum Schluss muss das leere Feld wieder an seinem Platz sein.

Umfüll-Problem

Es stehen drei Gefäße zum Abmessen der Inhalte $3\,l$, $5\,l$ und $8\,l$ zur Verfügung.
Hierzu hat jedes Gefäß genau einen passenden Eichstrich.
Das Gefäß mit $8\,l$ ist vollständig gefüllt, die Übrigen sind leer.

Wie kann man durch mehrfaches Umgießen von Flüssigkeit von einem Gefäß in ein anderes $4\,l$ Flüssigkeit abmessen?